ALUNNO _____ CLASSE _____

A. Disegna...

un segmento verticale

un segmento orizzontale

un segmento obliquo

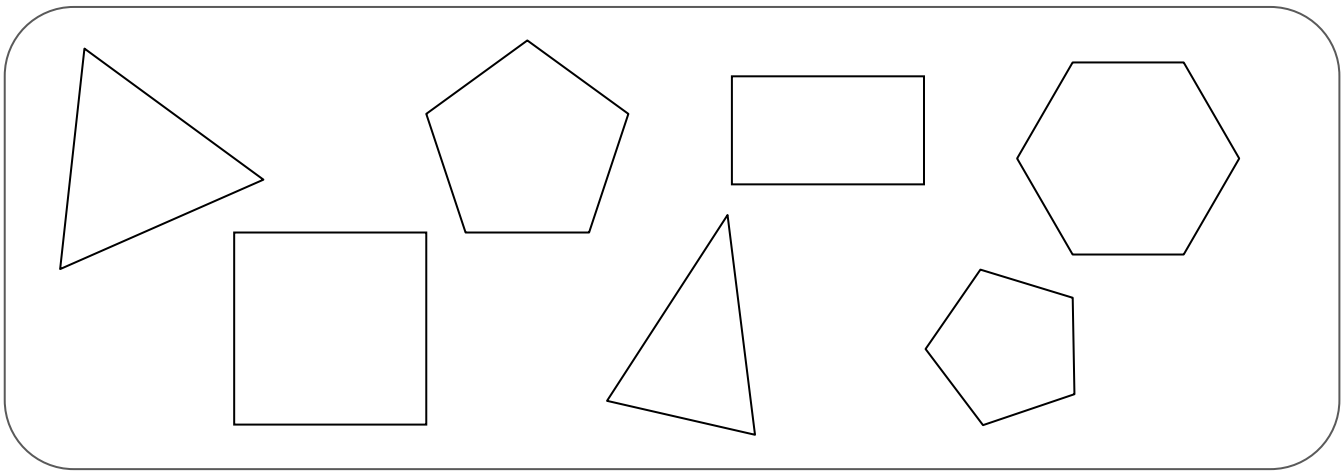

B. Colora rossi i triangoli, blu i quadrilateri, gialli i pentagoni, verdi gli esagoni.

C. Completa la tabella come l'esempio iniziale.

ANGOLO	MINORE DI 90°	MAGGIORE DI 90°	DI 90°	NOME retto-acuto-ottuso piatto-giro
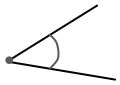	X			*acuto*
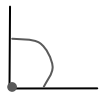				
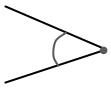				
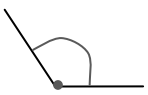				
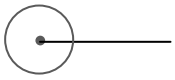				
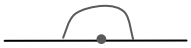				